1. En un partido de fútbol, el Real Madrid ha marcado 5 goles y el F.C. Barcelona 3. ¿Cuántos goles necesita meter el F.C. Barcelona para empatar?

Real Madrid	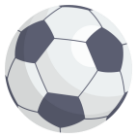	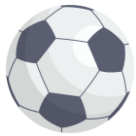	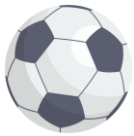	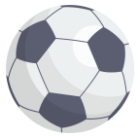	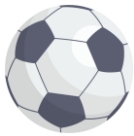					
F.C. Barcelona	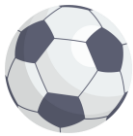	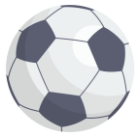	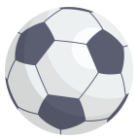							

Actividades de Infantil y Primaria

2. En la granja de mi abuelo hay 4 cerdos y 6 gallinas. ¿Cuántos animales hay en total?

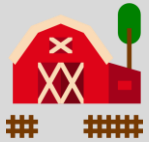	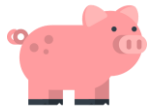	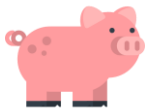	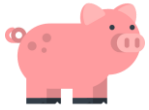	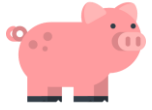						
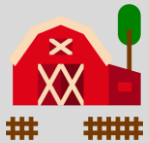	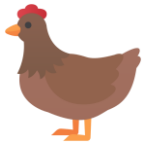	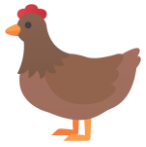	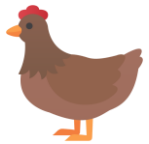	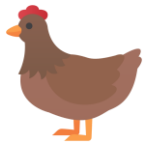	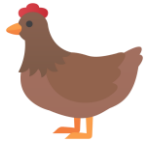					

3.

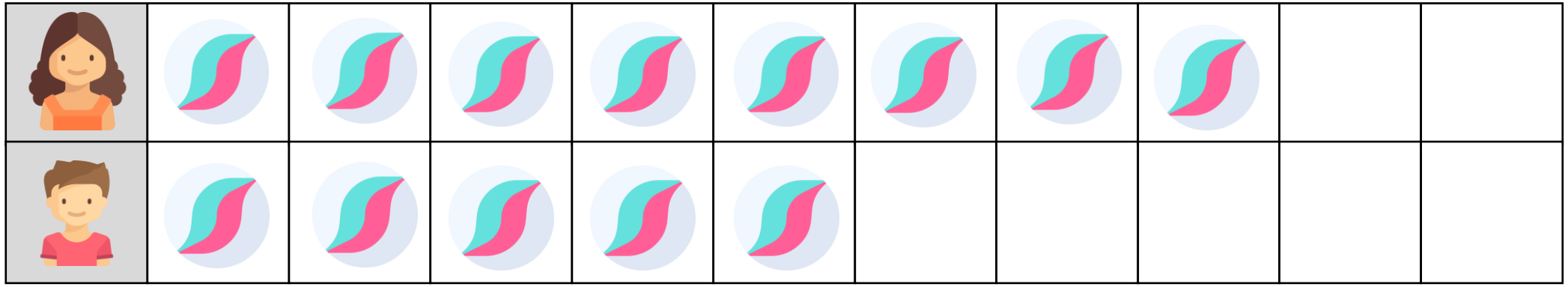

María tiene 8 canicas y Pablo 5. ¿Cuántas canicas tienen entre los dos?

Actividades de Infantil y Primaria

4.

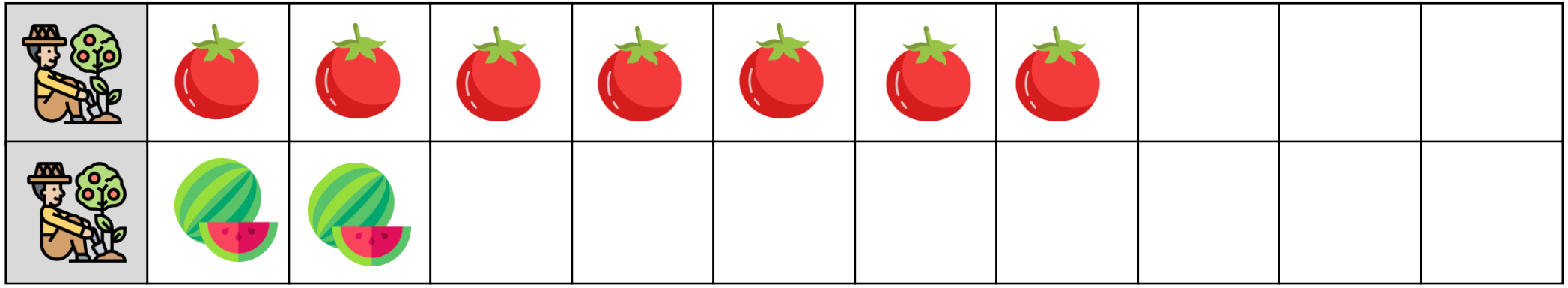

En el huerto de mi tío hay 8 tomates y 2 sandías. ¿Cuántos tomates más que sandías hay?

5.

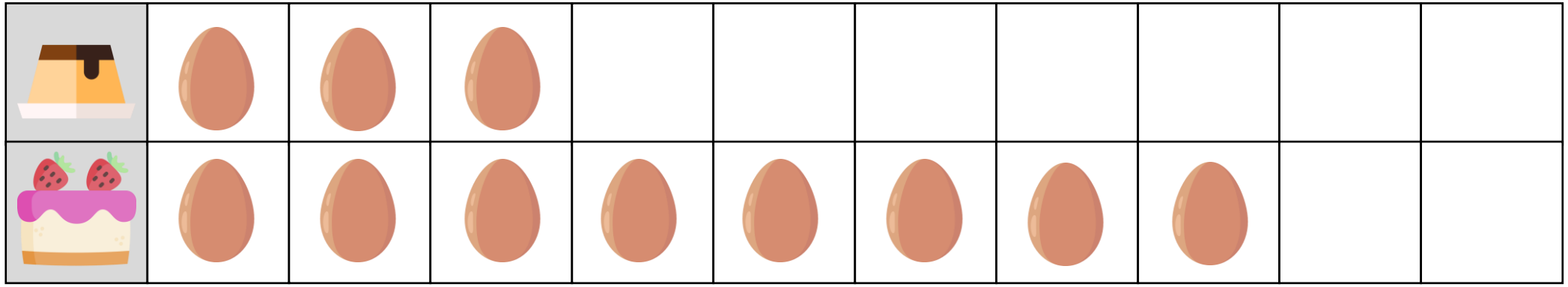

Para hacer un flan se necesitan 3 huevos y para hacer una tarta 8. ¿Cuántas huevos más se necesita para hacer la tarta que el flan?

Actividades de Infantil y Primaria

6.

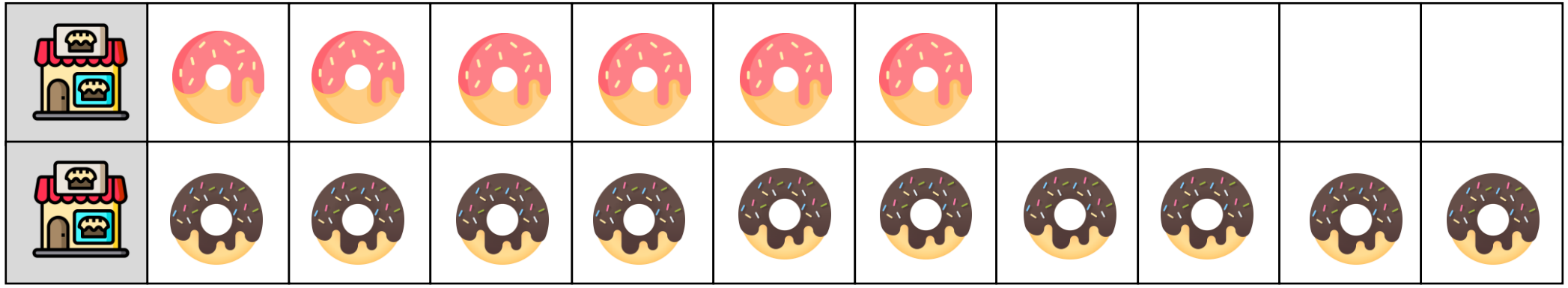

En una pastelería hay 10 rosquillas de chocolate y 6 rosquillas de fresa. ¿Cuántas rosquillas hay en total?

7.

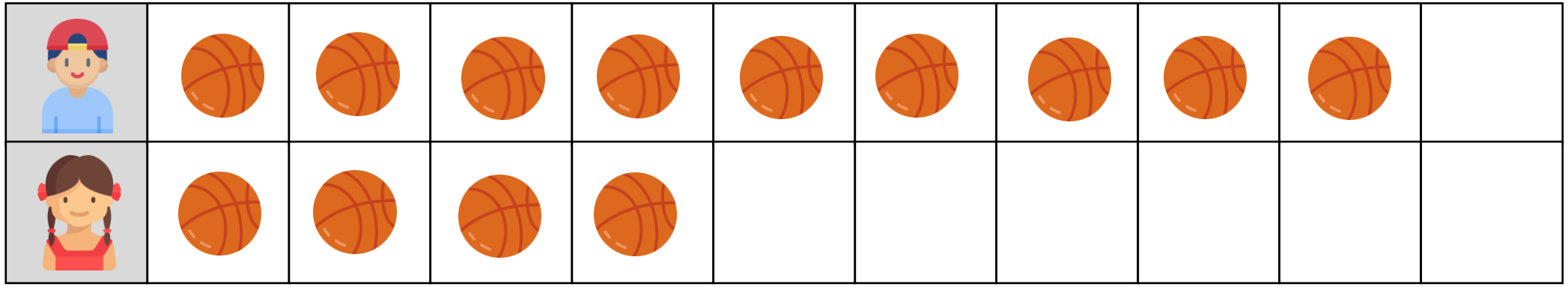

En el partido de hoy, Lucas ha metido 9 canastas y Sofía 4. ¿Cuántas canastas más ha metido Lucas que Sofía?

Actividades de Infantil y Primaria

8.

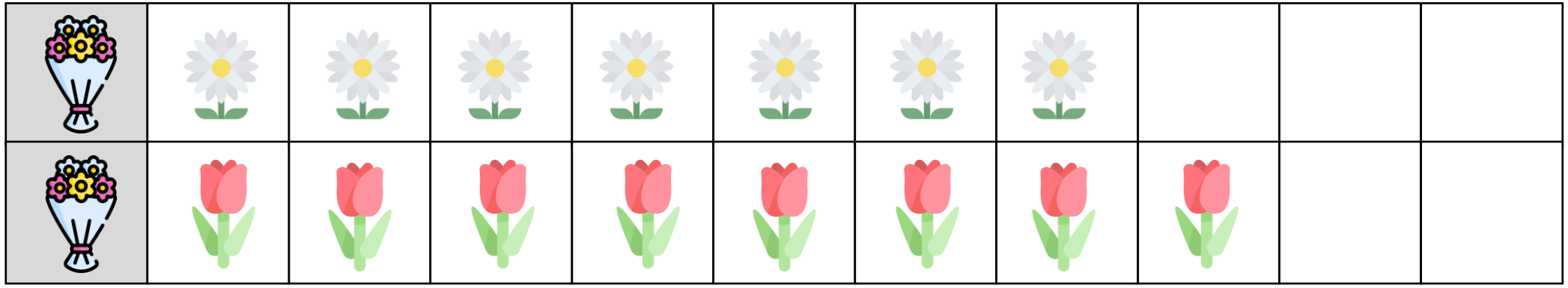

En un ramo hay 7 margaritas y 8 tulipanes. ¿Cuántas flores hay en total?