¿Cuántos cubos hay en el dibujo?

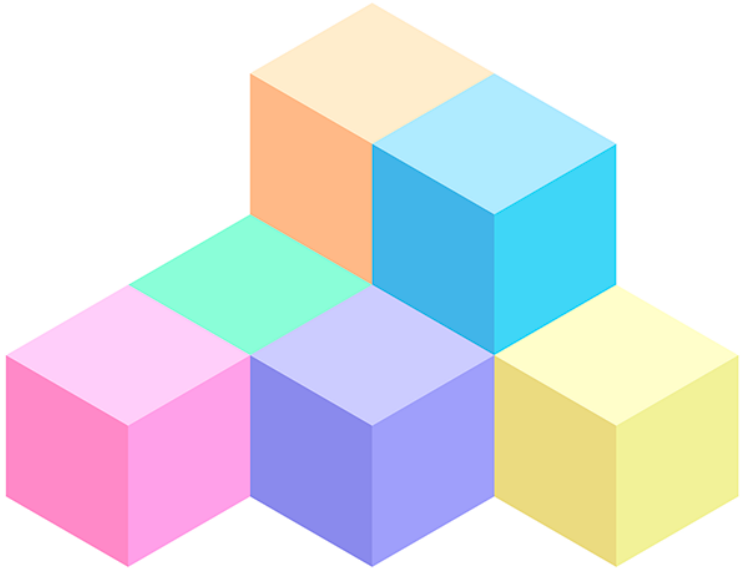

A 6 B 8 C 7 D 9

Actividades de Infantil y Primaria

¿Cuántos cubos hay en el dibujo?

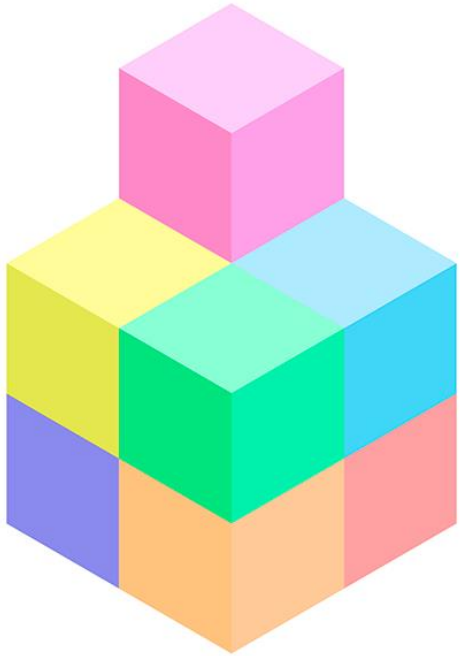

A 7 B 6 C 9 D 8

Actividades de Infantil y Primaria

¿Cuántos cubos hay en el dibujo?

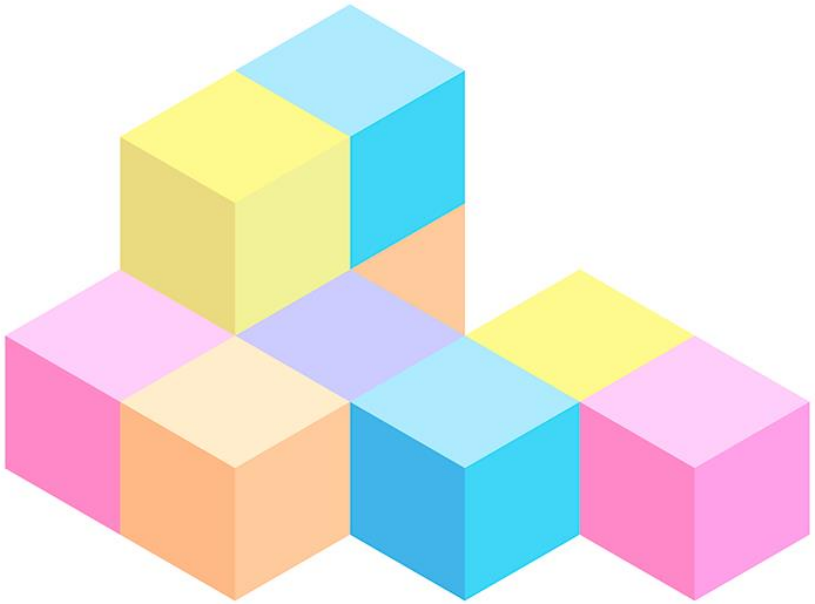

A 10 B 11 C 9 D 8

Actividades de Infantil y Primaria

¿Qué vista superior es la correcta?

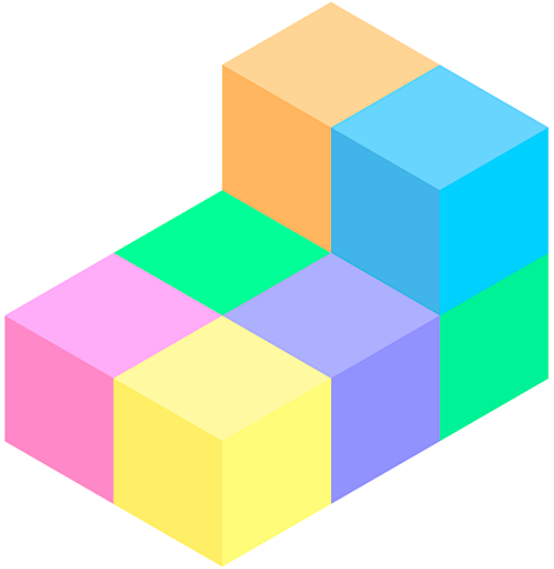

A 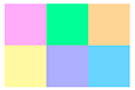

B 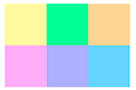

C 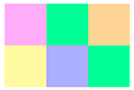

D 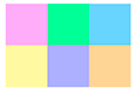

Actividades de Infantil y Primaria

¿Qué vista superior es la correcta?

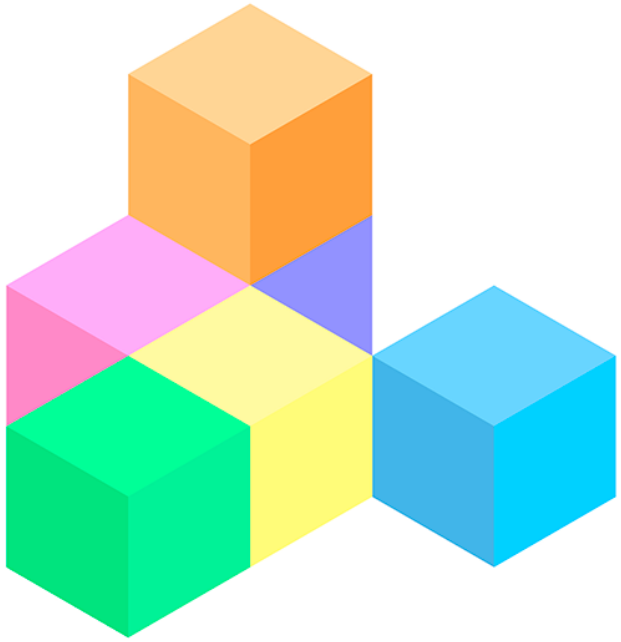

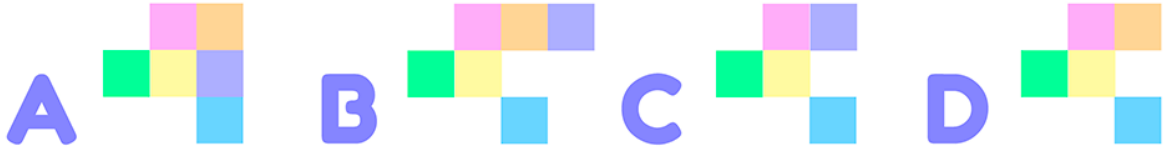

Actividades de Infantil y Primaria

¿Qué vista superior es la correcta?

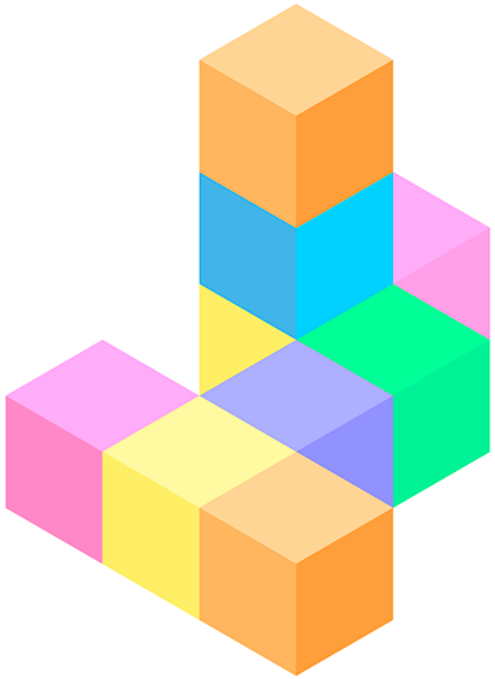

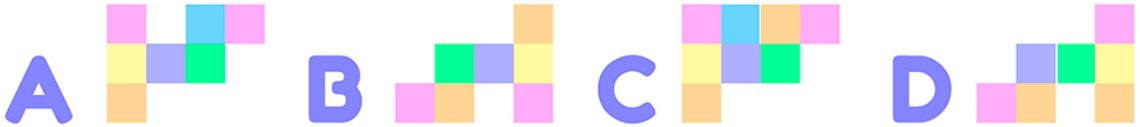

Actividades de Infantil y Primaria