¿Cuántos lados tienen?

Pentágono

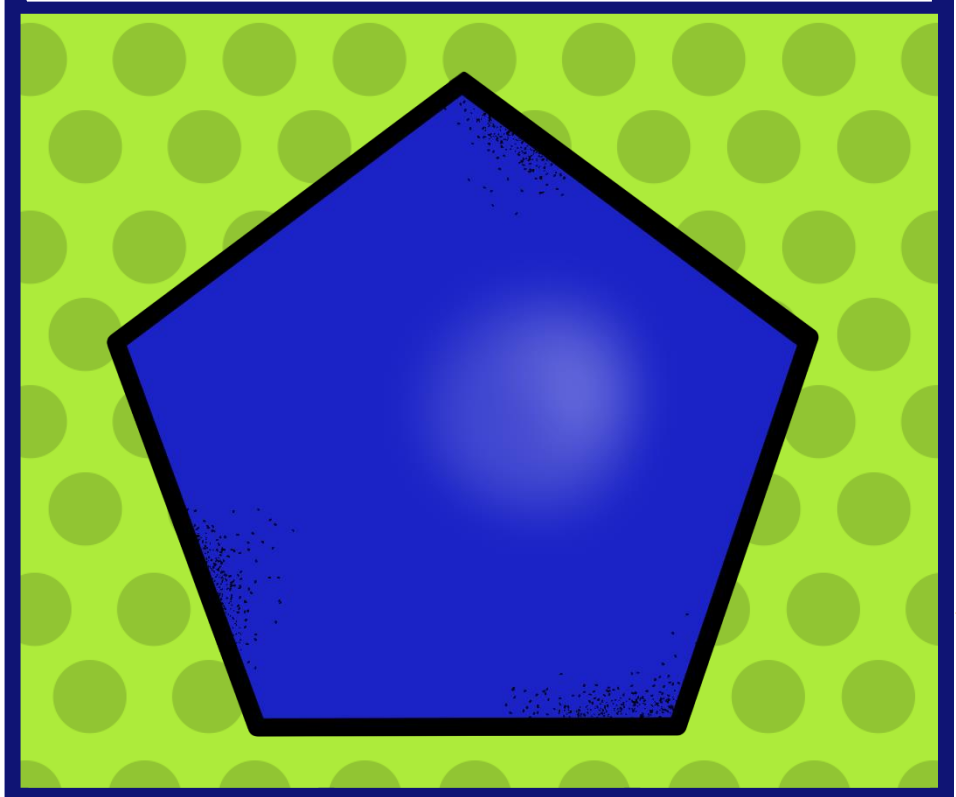

6	7	5

Actividadesdeinfantilyprimaria.com

Trapecio

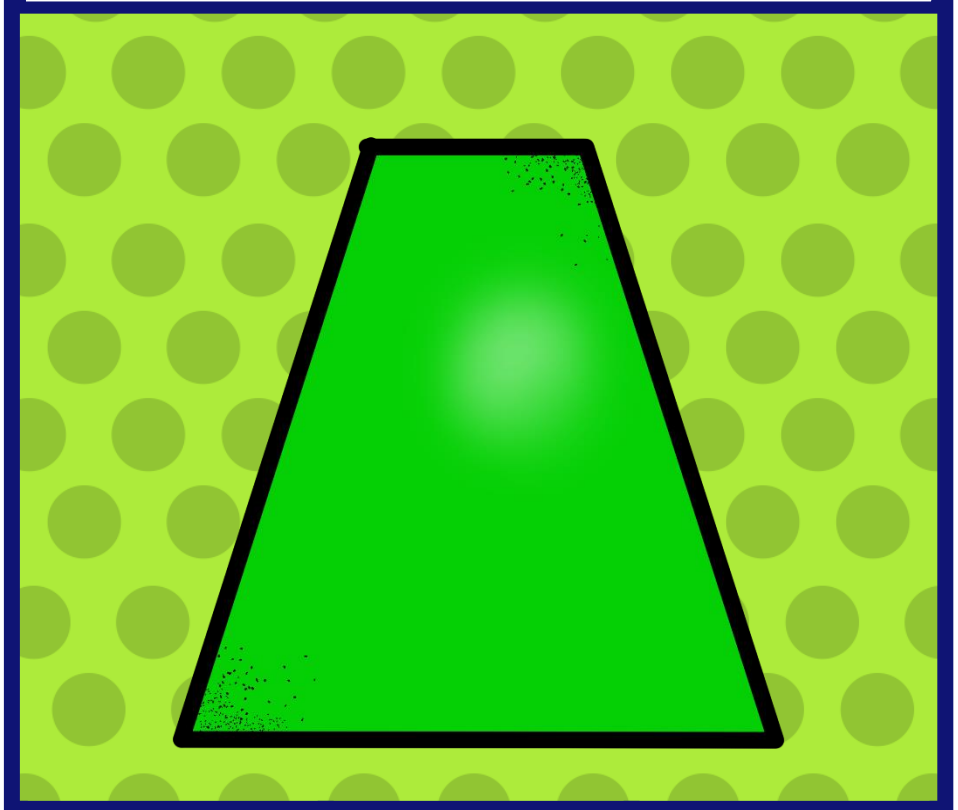

7	5	4

¿Cuántos lados tienen?

Ovalo

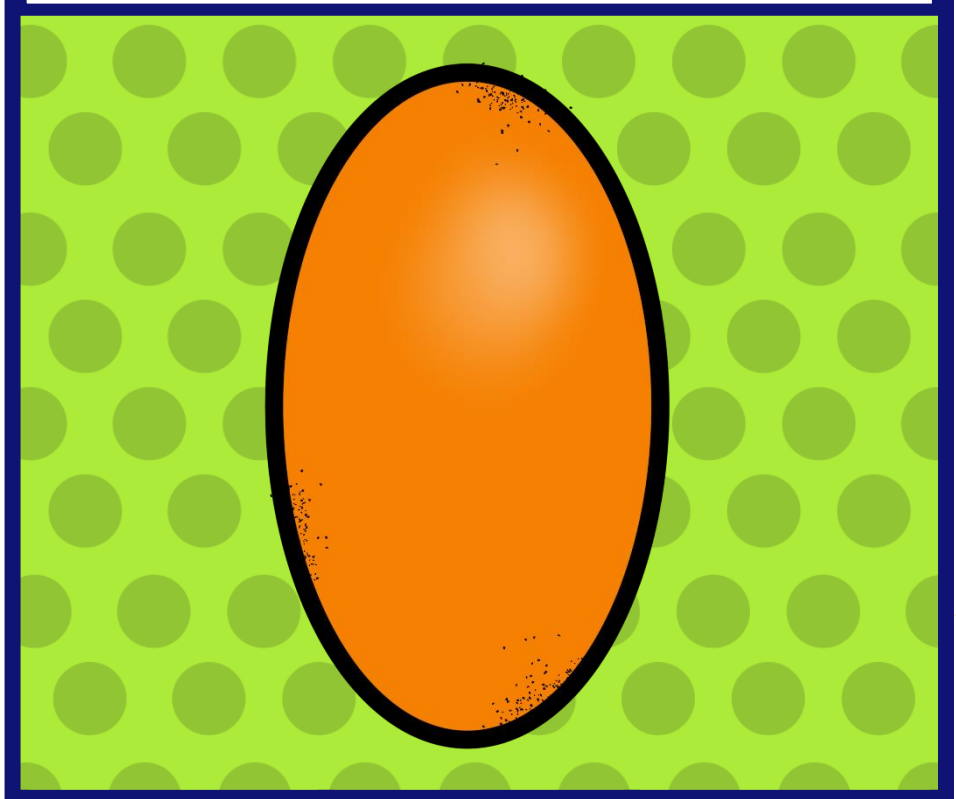

0	3	1

Actividadesdeinfantilyprimaria.com

Diamante

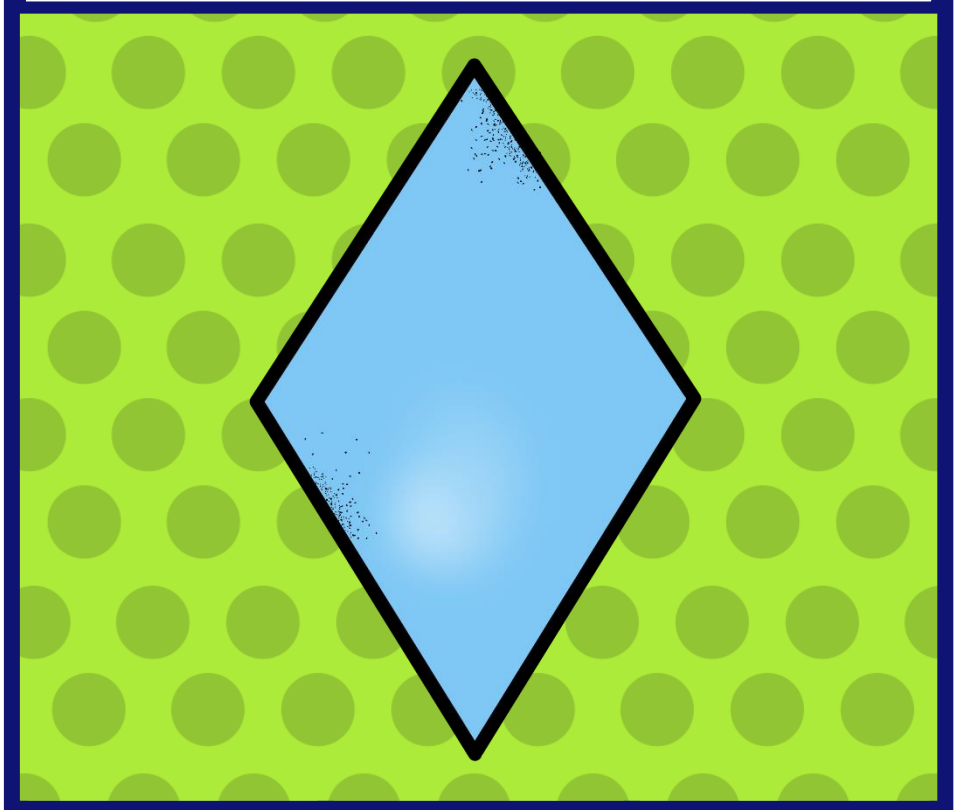

3	4	6

¿Cuántos lados tienen?

Decágono

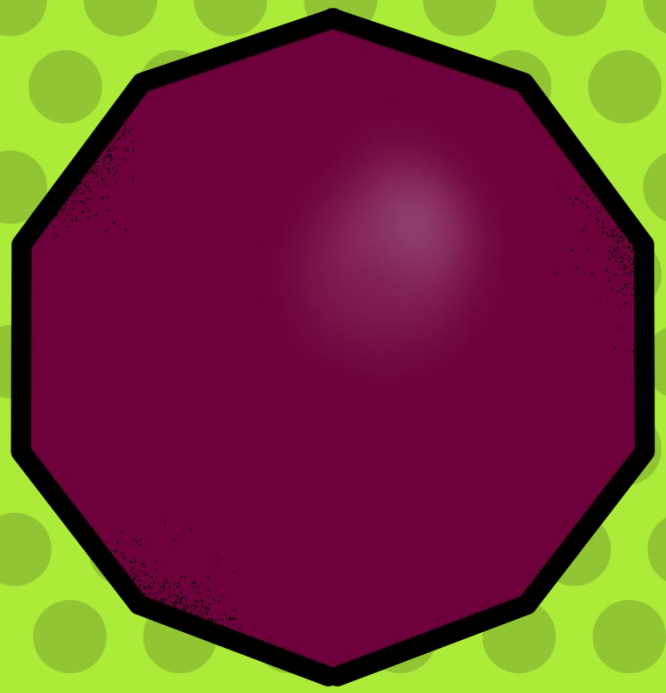

10	9	8

Actividadesdeinfantilyprimaria.com

Paralelogramo

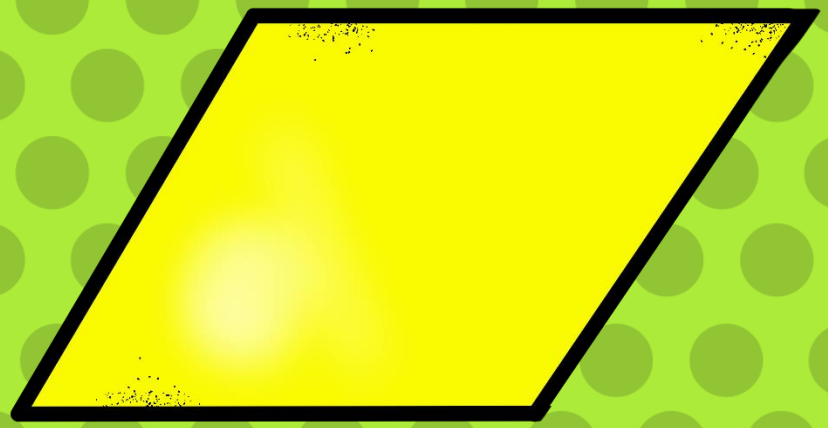

5	4	6

¿Cuántos lados tienen?

Estrella

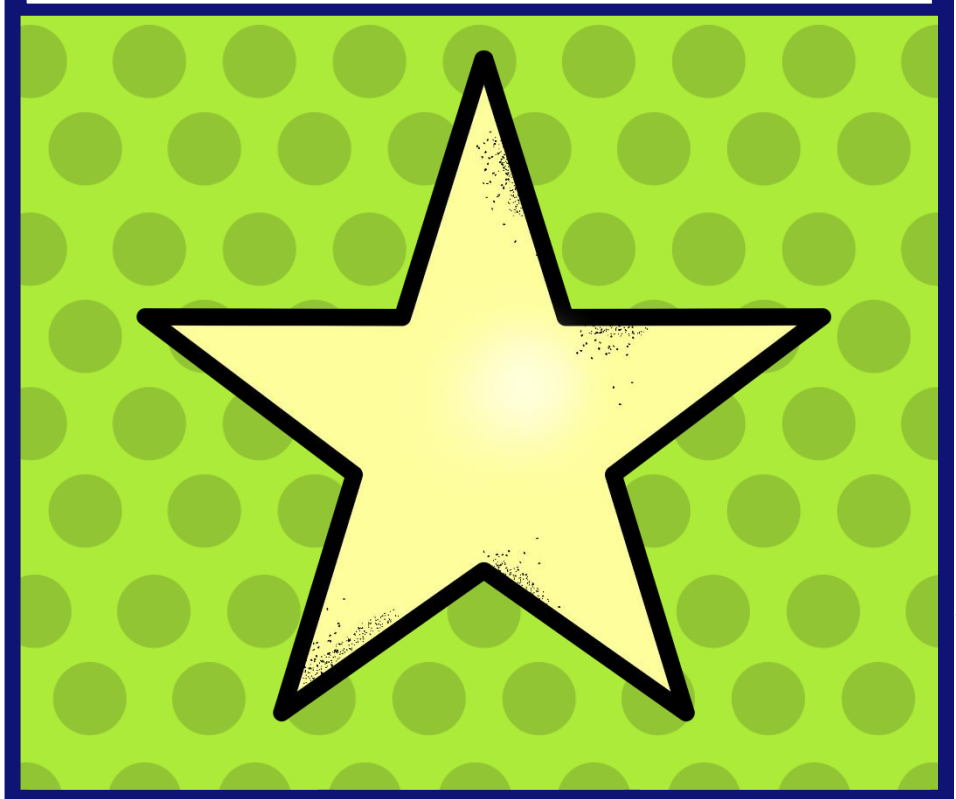

9	8	10

Actividadesdeinfantilyprimaria.com

Cruz

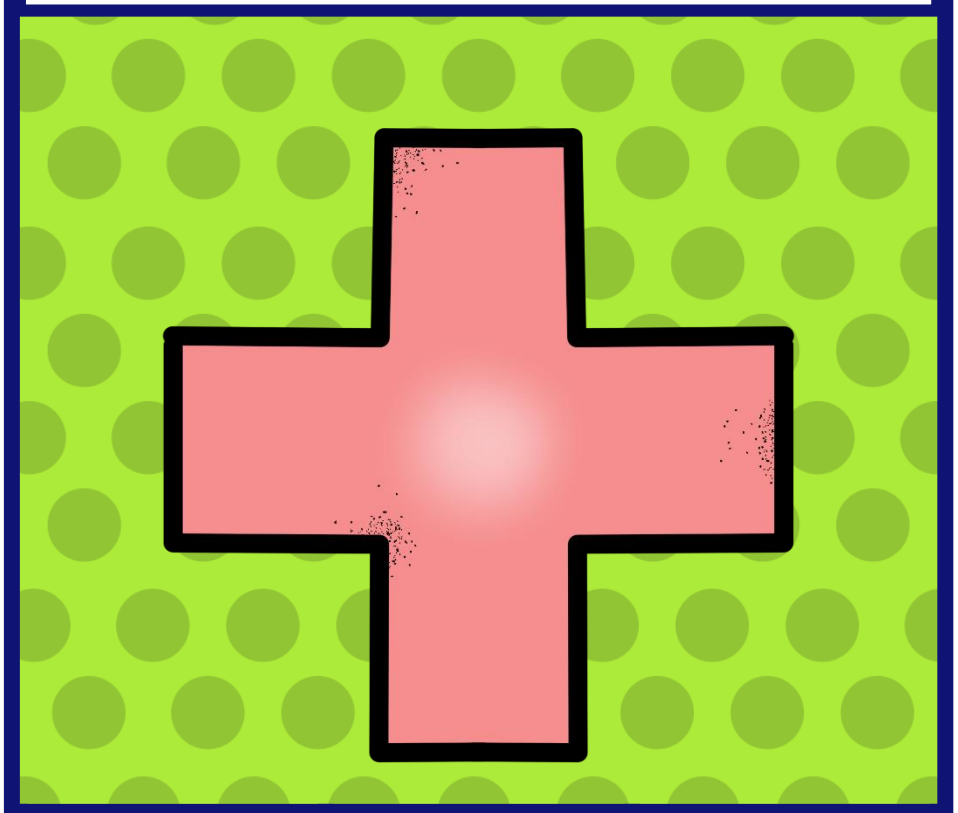

10	11	12