¿Cuántos lados tienen?

Triangulo

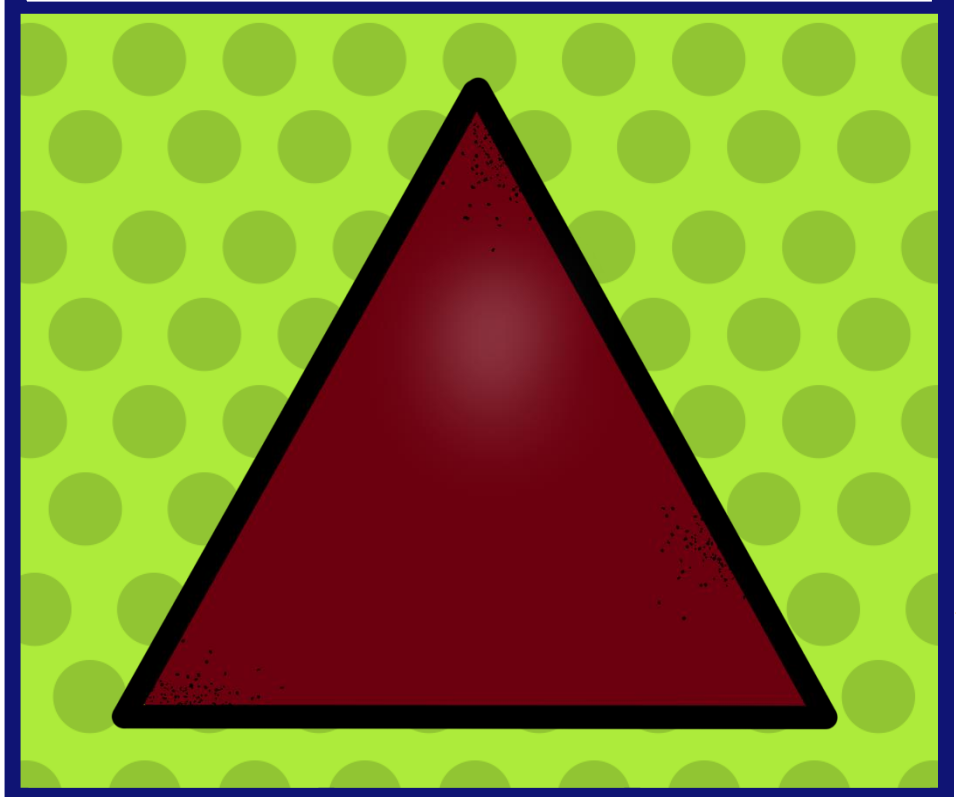

4	2	3

Actividadesdeinfantilyprimaria.com

Cuadrado

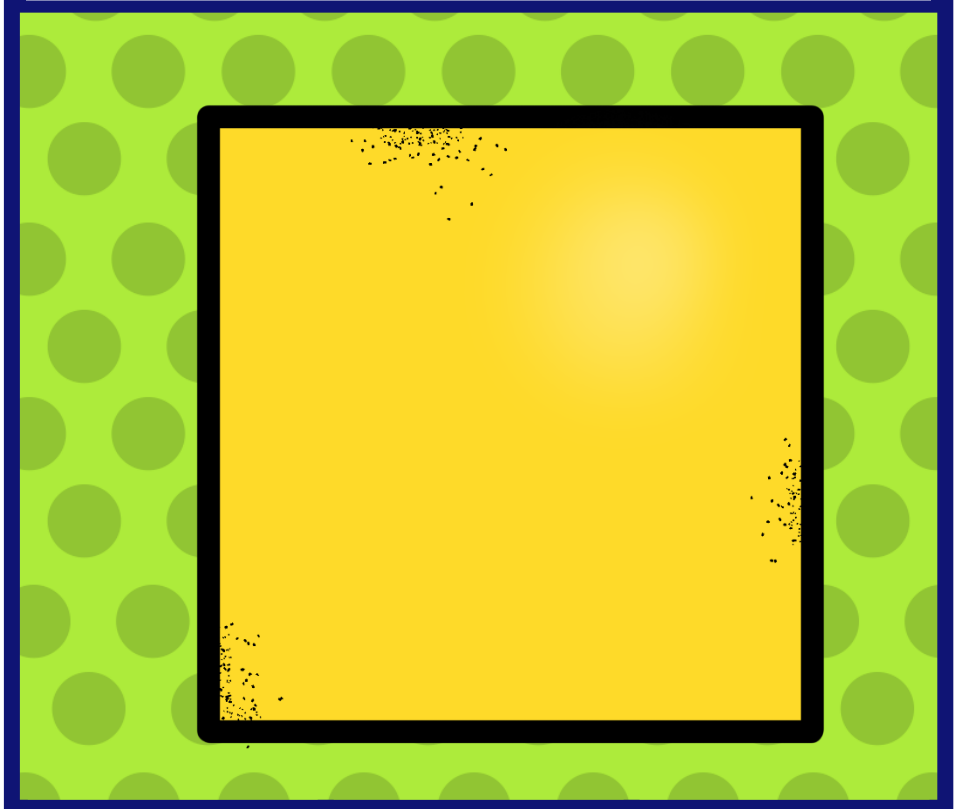

4	5	3

¿Cuántos lados tienen?

Circulo

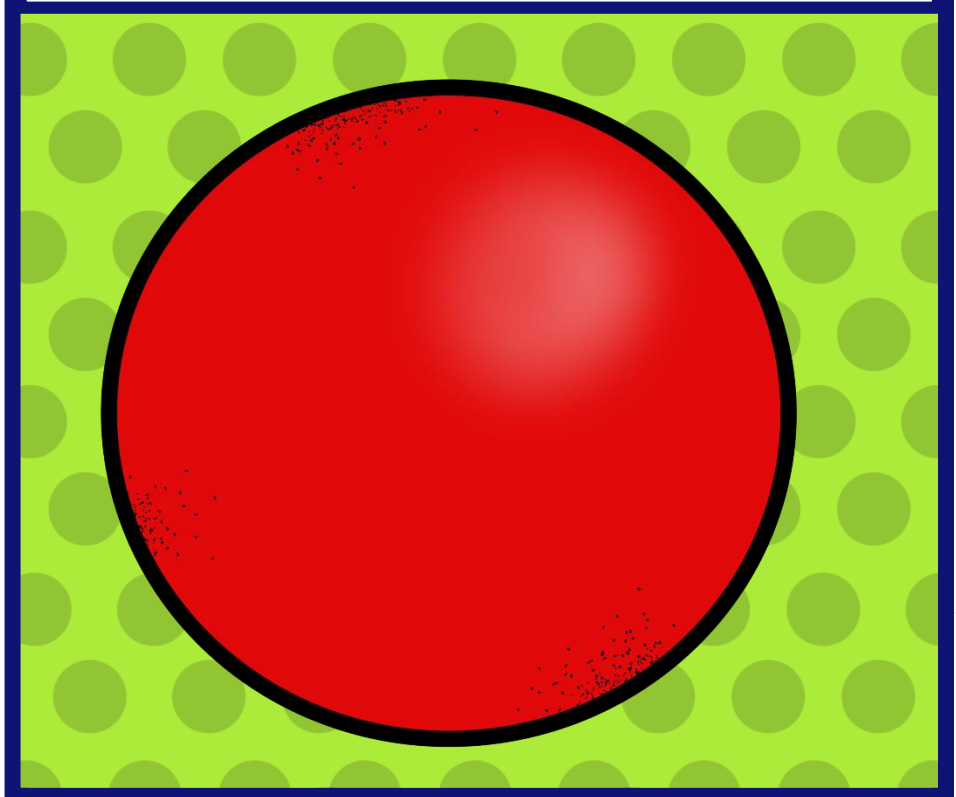

0	1	3

Actividadesdeinfantilyprimaria.com

Rectángulo

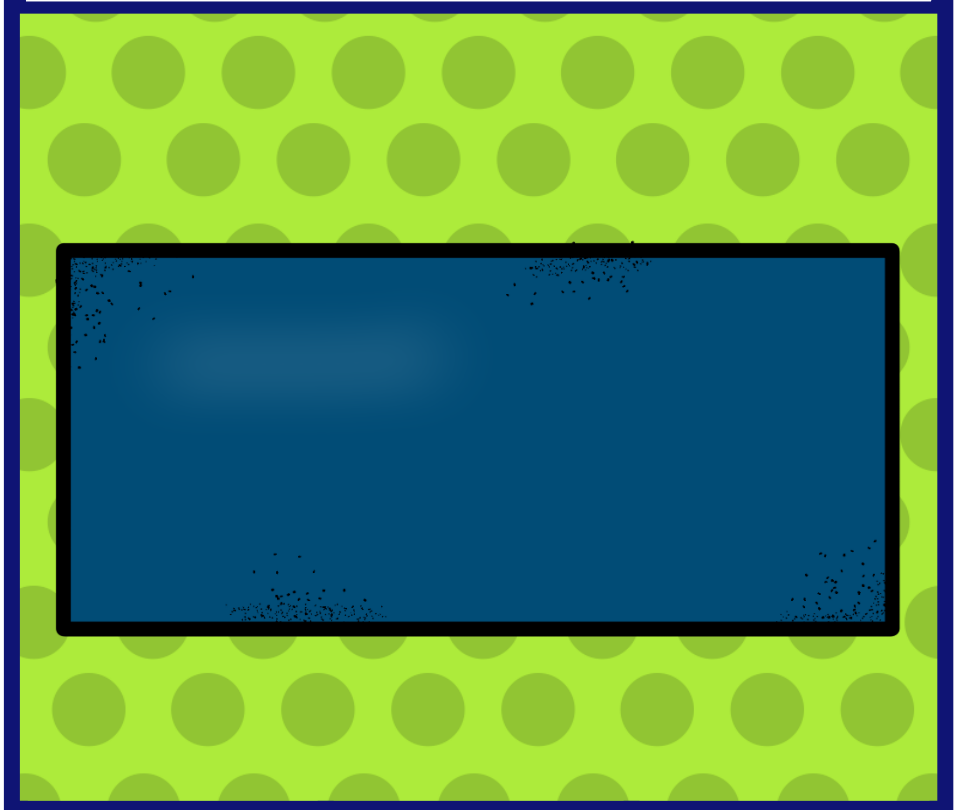

3	2	4

¿Cuántos lados tienen?

Heptágono

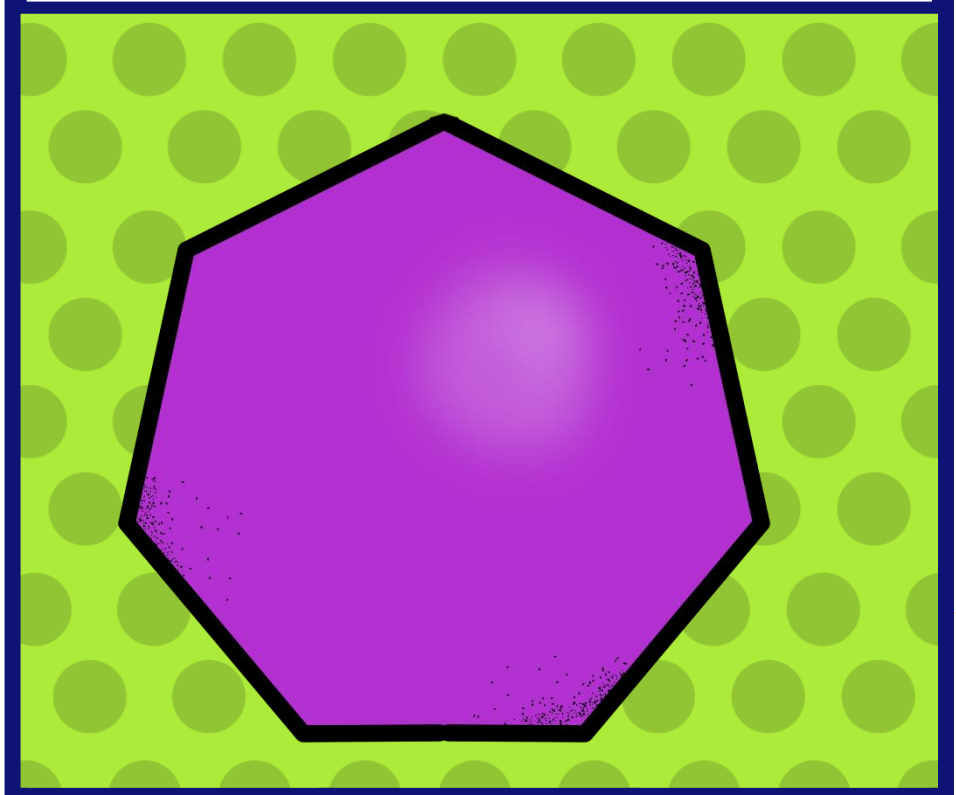

7	8	6

Actividadesdeinfantilyprimaria.com

Hexágono

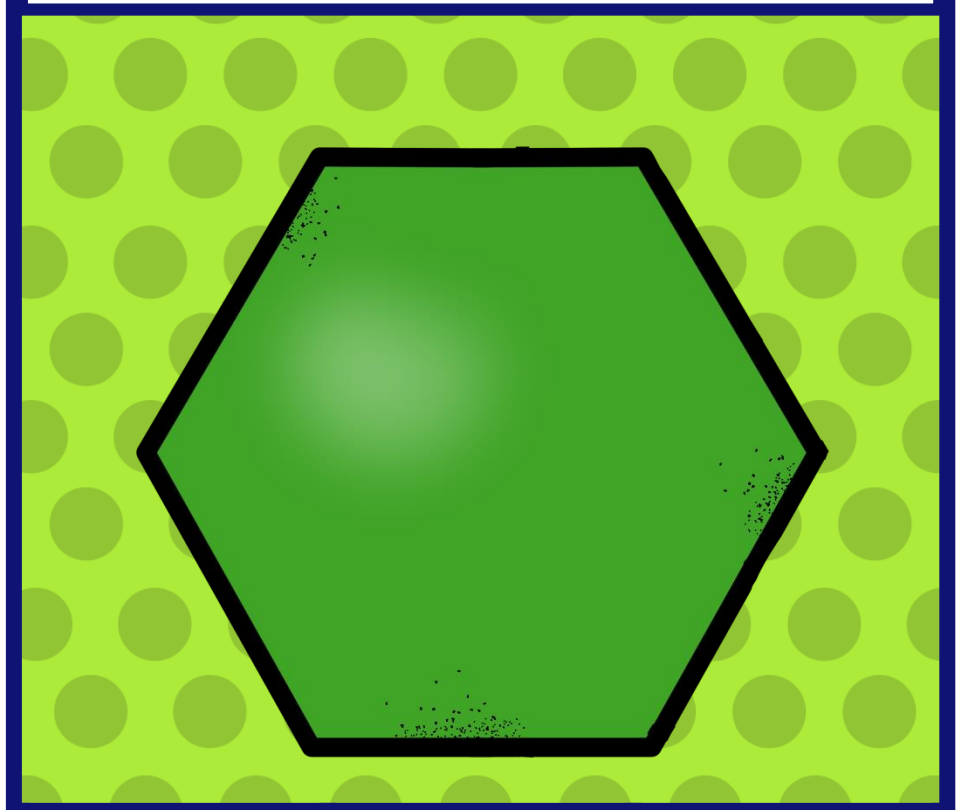

7	9	6

¿Cuántos lados tienen?

Nonágono

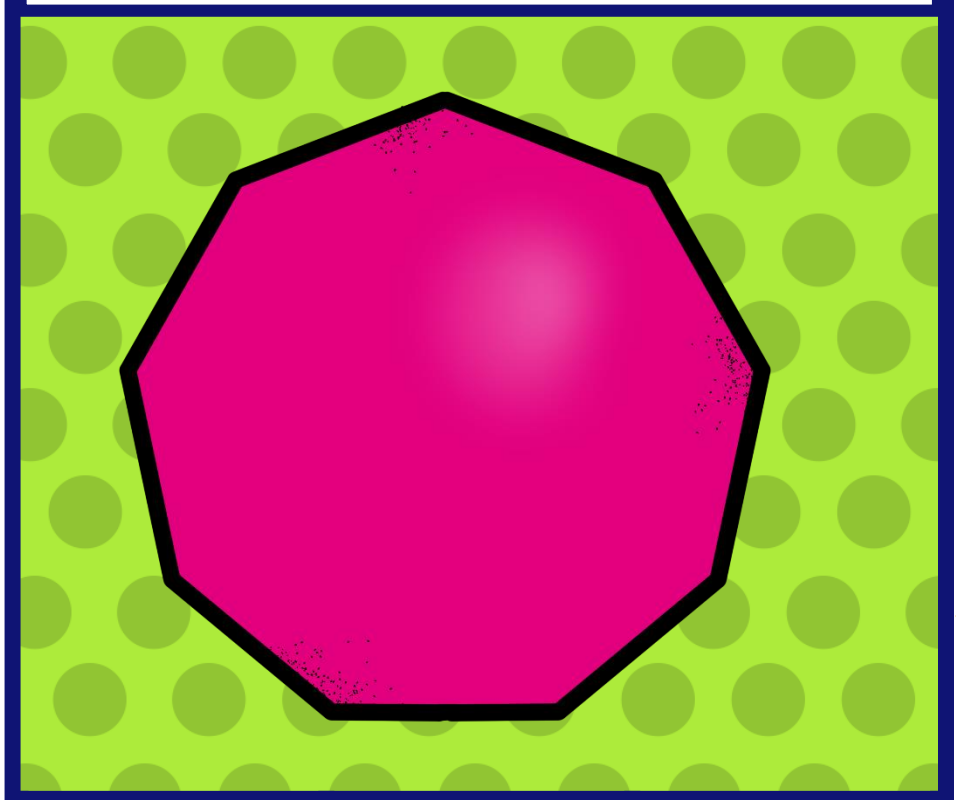

9	7	5

Actividadesdeinfantilyprimaria.com

Octágono

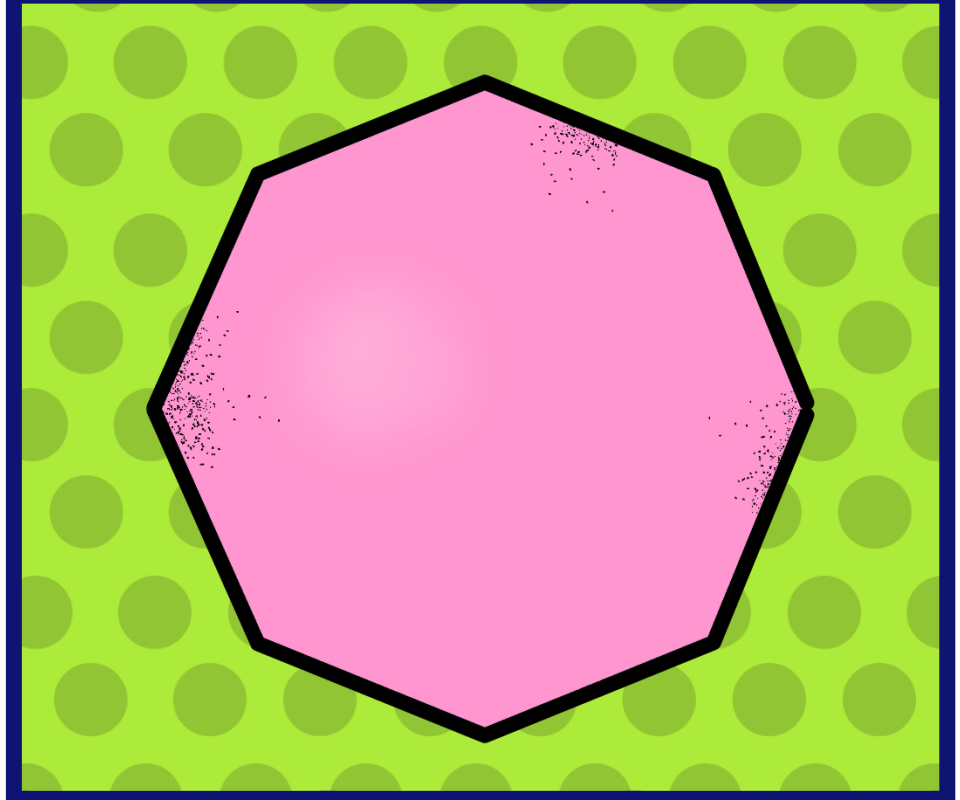

5	8	6